السنة الأولى ابتدائي	التجميع	الاسم واللقب: .....

ألوِّن الكمِيّة التي تُعَبِّر عَن 10

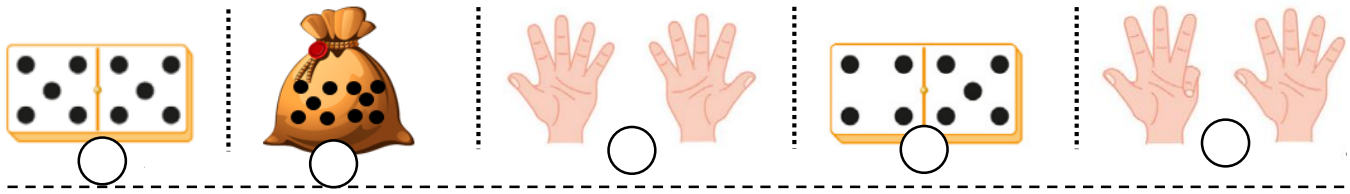

أكمِلُ

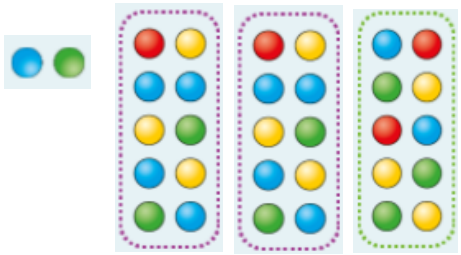

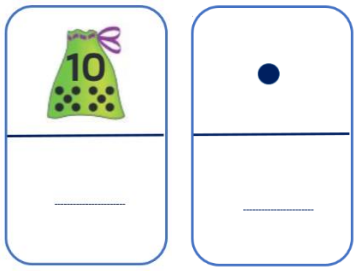

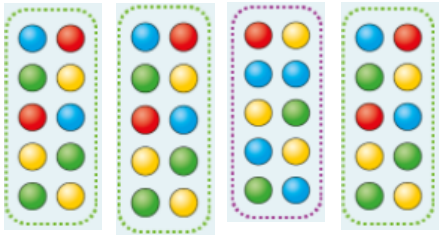

يوجَد .... حِزم مِن 10
و .... كرَيات مُنفرِدة

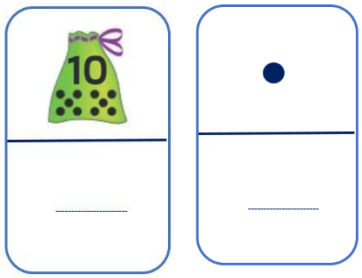

يوجَد .... حِزم مِن 10
و .... كرَيات مُنفرِدة

أكْمِلُ تحويط مَجموعات مِن عشرة ثم أكْتبُ

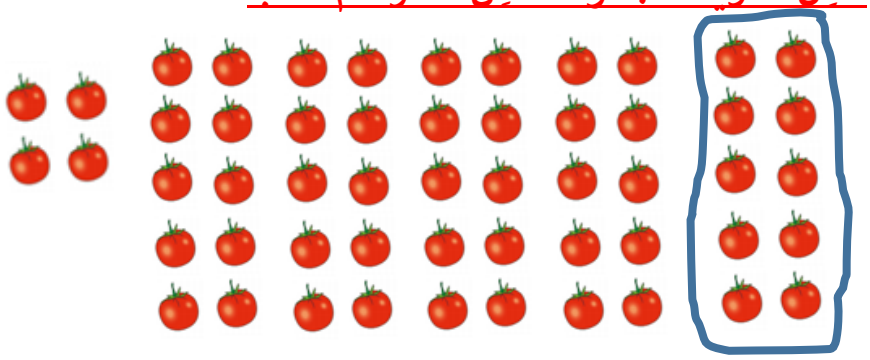

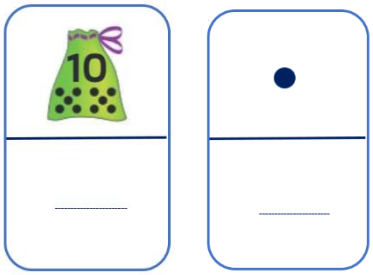

يوجَد .... حِزم مِن 10 و .... كرَيّات مُنفرِدة

أرْسُم الكريات التي يمْلِكها عمَرُ

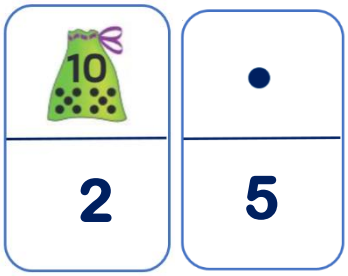